


Addizioni 3

COMPLETA I CARTELLINI E SCRIVI L'ADDIZIONE



LUMACHE →

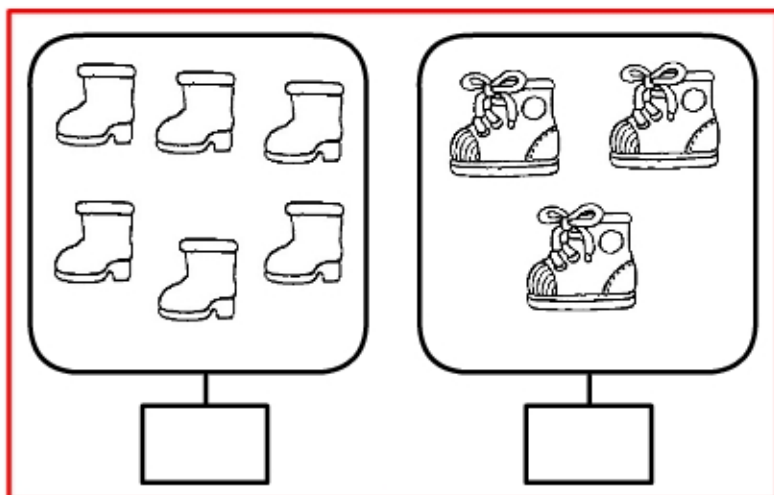
BERRETTI →

IN TUTTO →

___ + ___ = ___



UNO PIÙ TRE UGUALE



STIVALI →

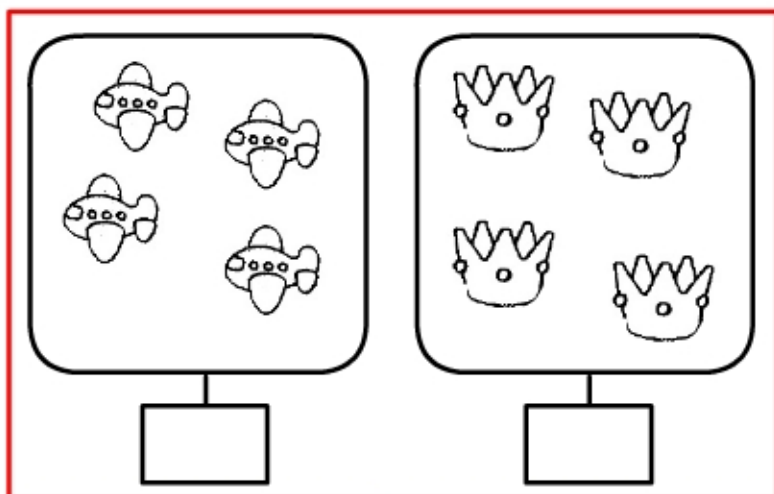
SCARPE →

IN TUTTO →

___ + ___ = ___



SEI PIÙ TRE UGUALE



AEREI →

CORONE →

IN TUTTO →

___ + ___ = ___



QUATTRO PIÙ QUATTRO UGUALE