


Addizioni 2

COMPLETA I CARTELLINI E SCRIVI L'ADDIZIONE



FUNGHI →

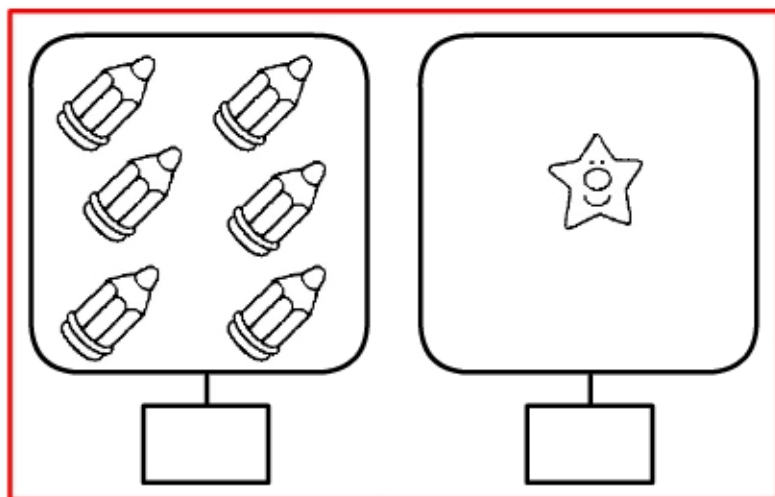
PERE →

IN TUTTO →

___ + ___ = ___



OTTO PIÙ DUE UGUALE



MATITE →

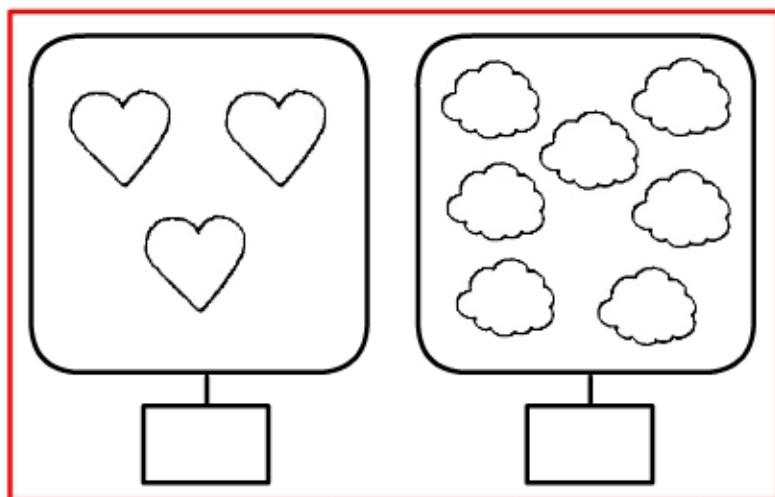
STELLE →

IN TUTTO →

___ + ___ = ___



SEI PIÙ UNO UGUALE



CUORI →

NUVOLE →

IN TUTTO →

___ + ___ = ___



TRE PIÙ SETTE UGUALE